# çoxbucaqlılar

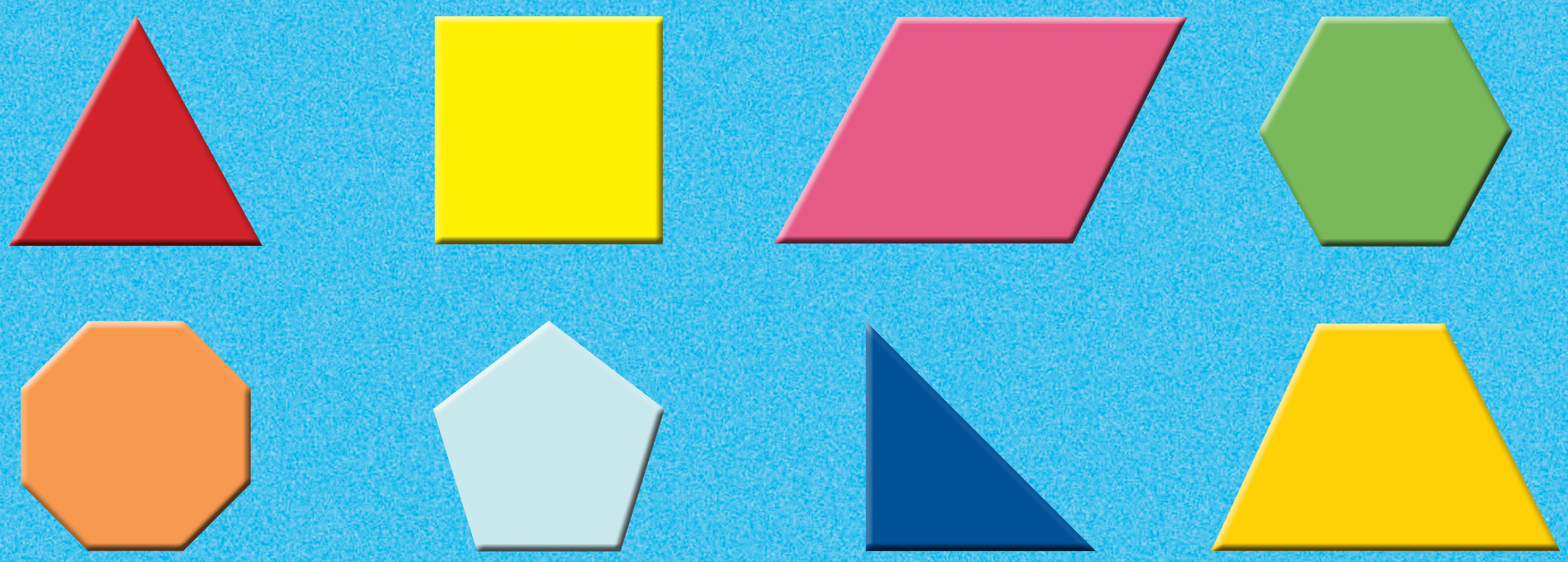

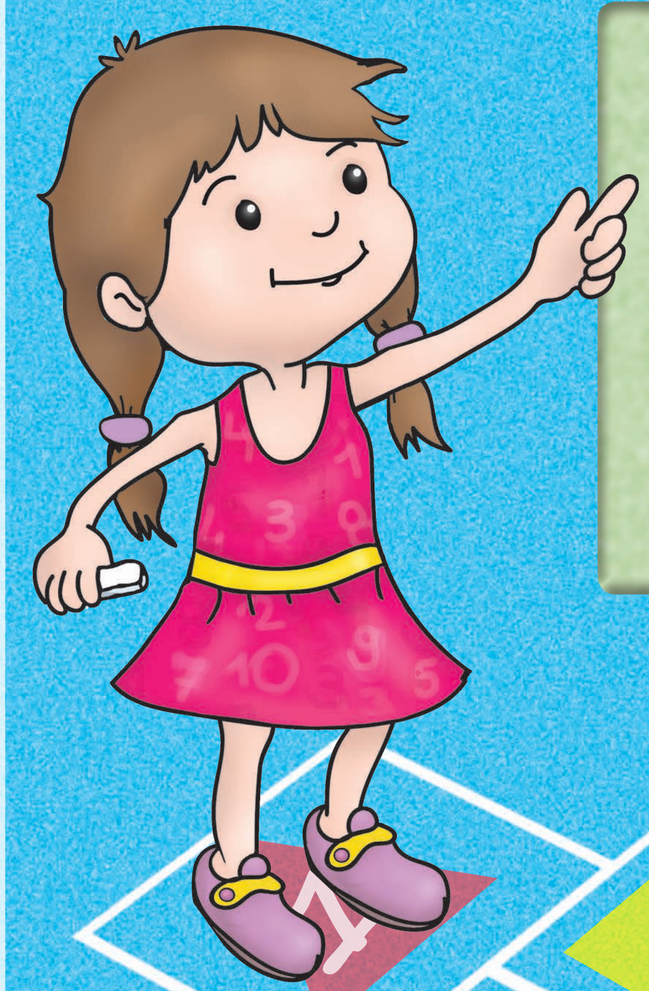

**tapşırıq**

1. Hansı çoxbucaqlıların adını bilirsiniz?
2. Fərqli düzbucaqları çəkin
3.

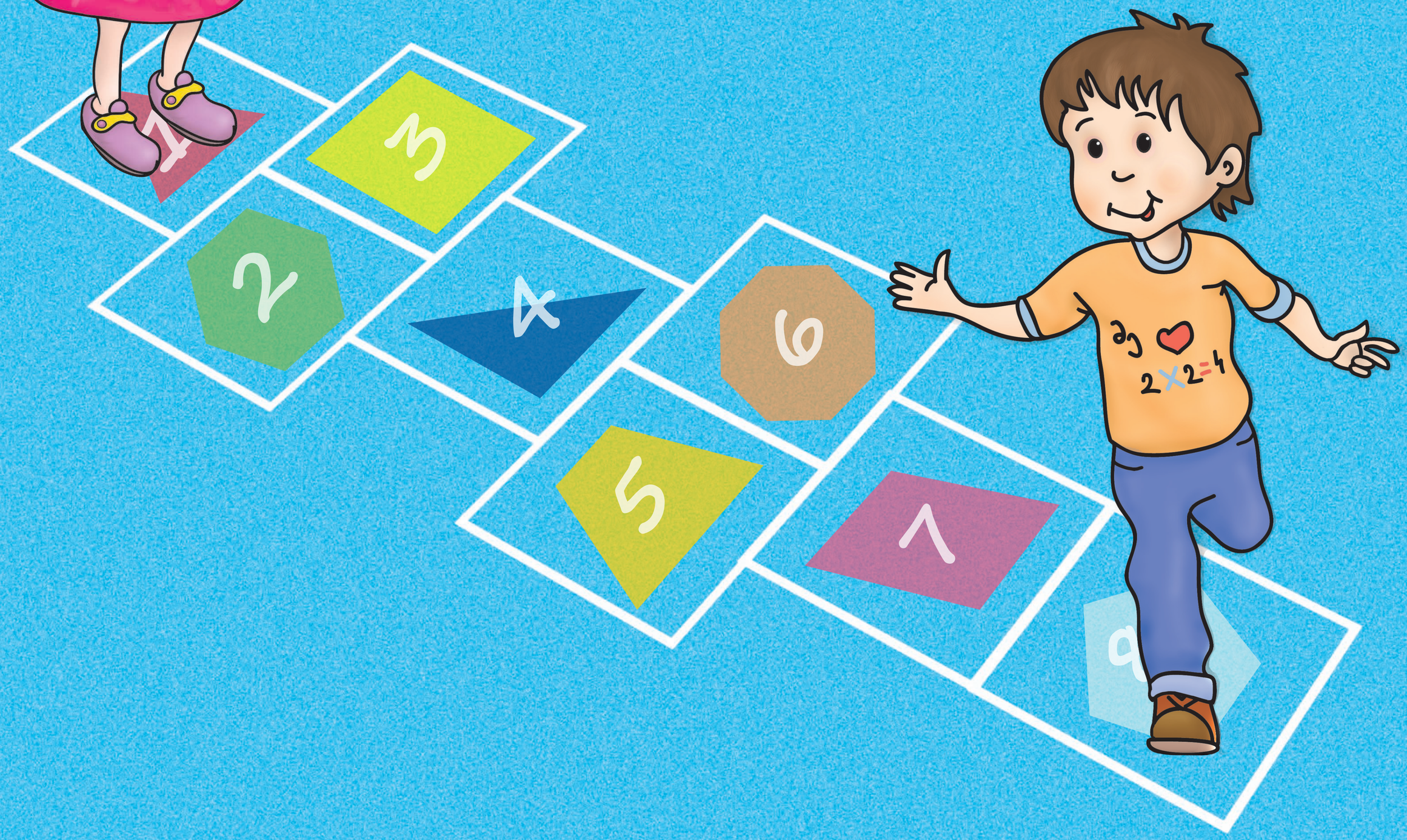

Düzbucaqlı olmayan müstəvi fiqur çəkin